CONSOLIDACIÓN

Gráficas *e-t* y *v-t*

El Dr. Disaster ha estudiado diversos movimientos y ha elaborado una gráfica para cada uno de ellos, pero ha olvidado poner los títulos a las gráficas. Un golpe de viento desordena su trabajo y tienes que ayudarle a ordenar sus fichas.

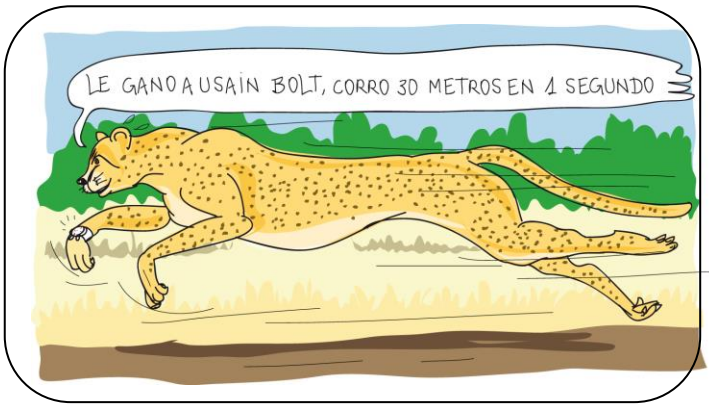

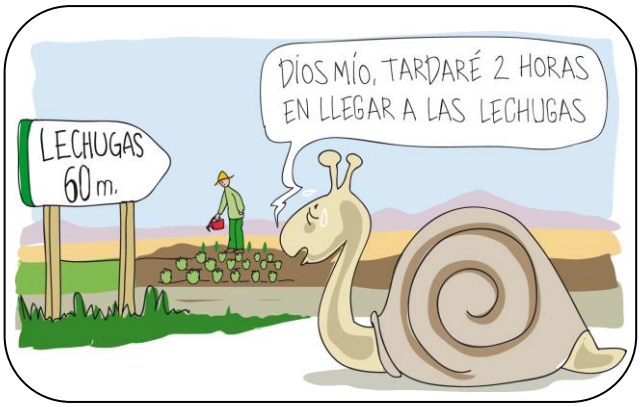

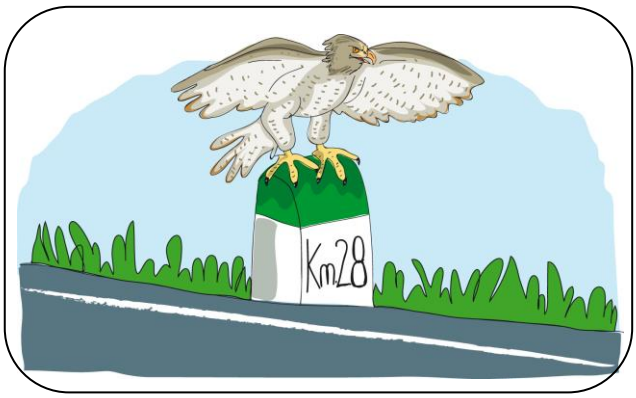

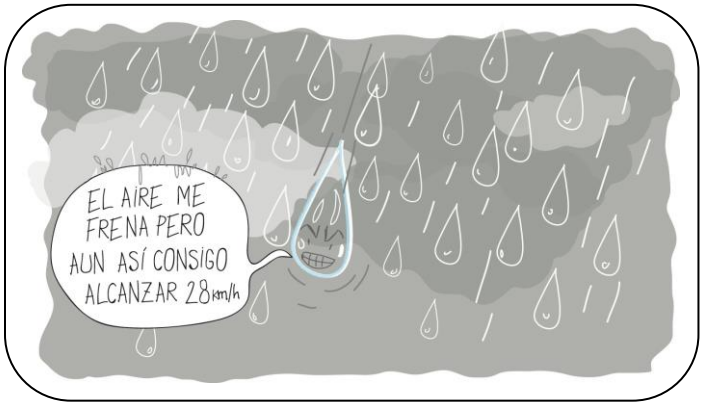

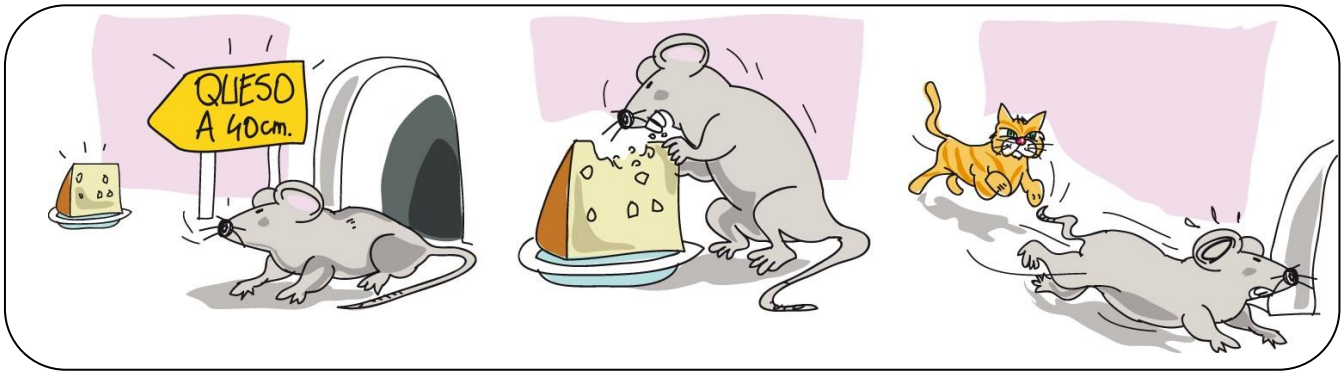

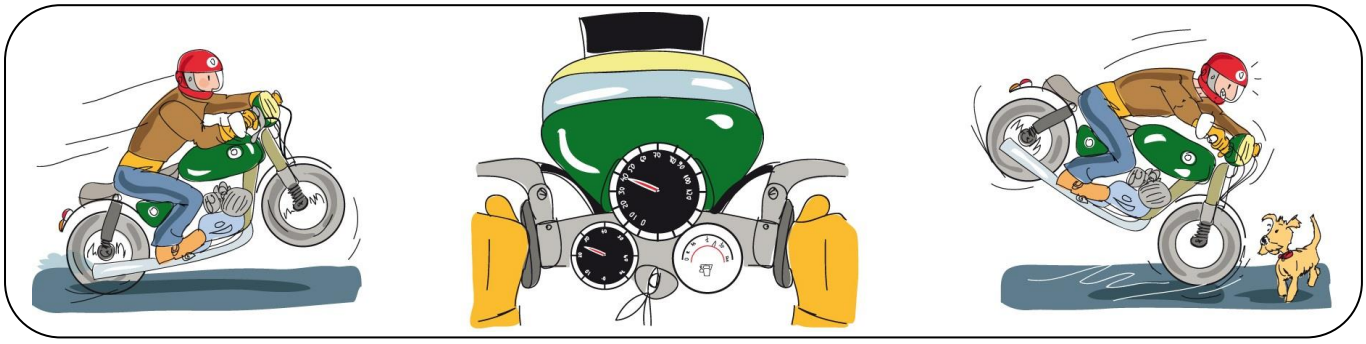

Los movimientos estudiados son los siguientes:

MATERIAL FOTOCOPIABLE

CONSOLIDACIÓN

Gráficas *e-t* y *v-t*

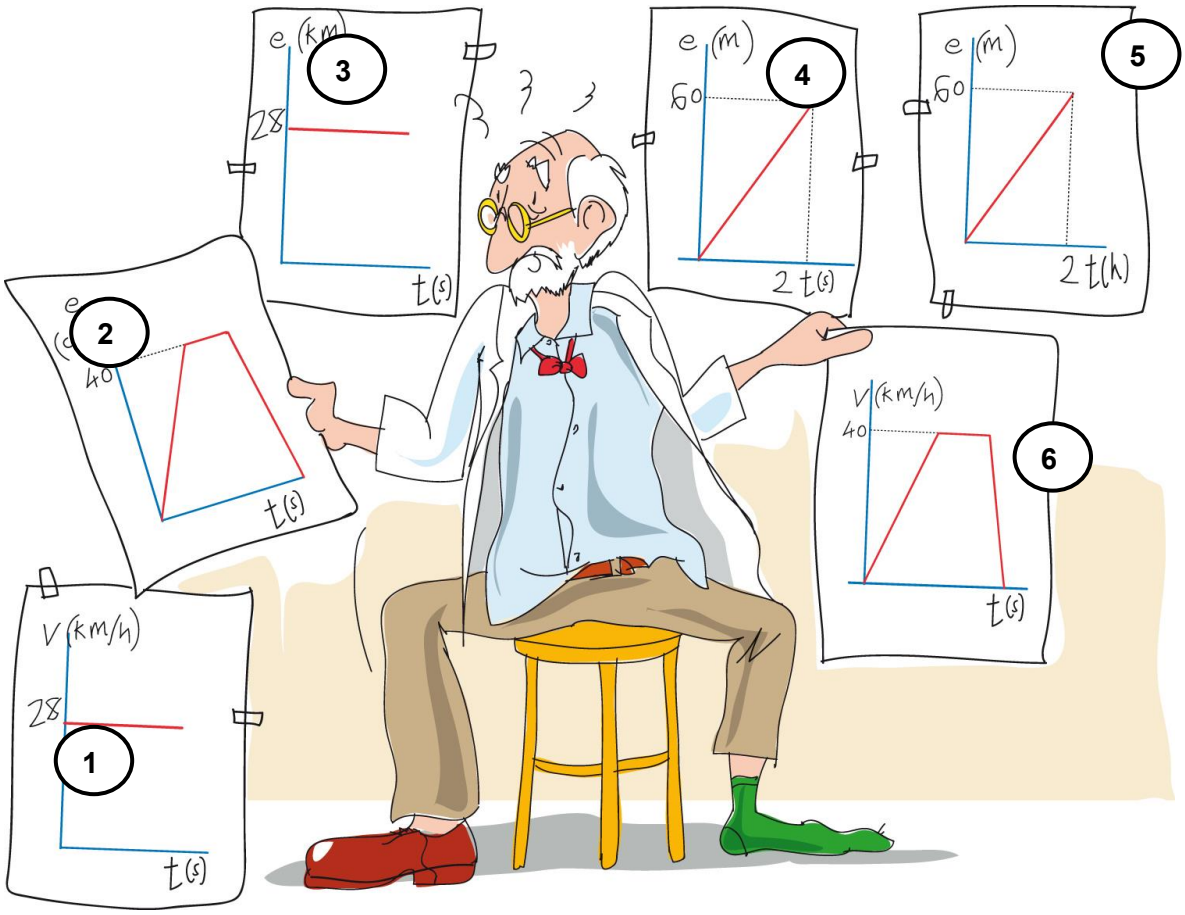

1. Asocia a cada situación la gráfica correspondiente. Fíjate bien en lo que marcan los ejes. Rellena el cuadro con los números de las gráficas que le correspondan.

Viñeta	Gráfica
A: Guepardo	
B: Ratón	
C: Caracol	
D: Gota de lluvia	
E: Halcón	
F: Moto	

MATERIAL FOTOCOPIABLE